Hoeveel sets zie je?

In het kaartspel SET gaat het om het maken van sets. “Een set bestaat uit 3 kaarten waarvan voor alle 4 eigenschappen **afzonderlijk** geldt dat de variant ervan precies gelijk of volledig verschillend moet zijn.” Lees de uitgebreide uitleg in de handleiding van het spel. Kijk daarna hoeveel sets je ziet op de plaatjes hieronder. De eerste twee zijn makkelijker dan de laatste twee.

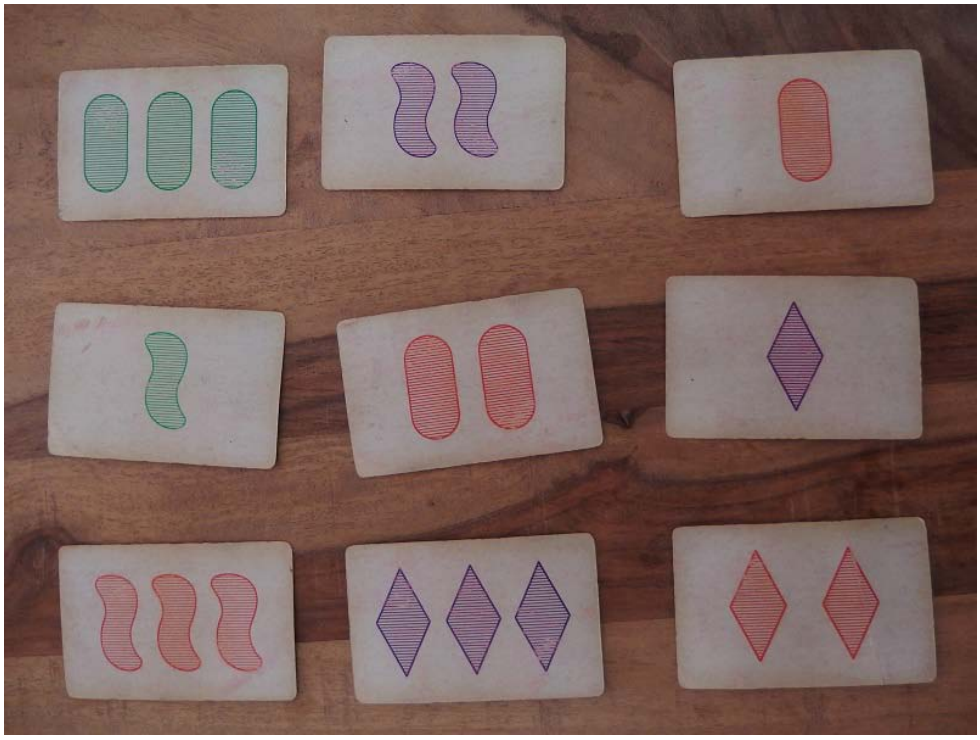

1

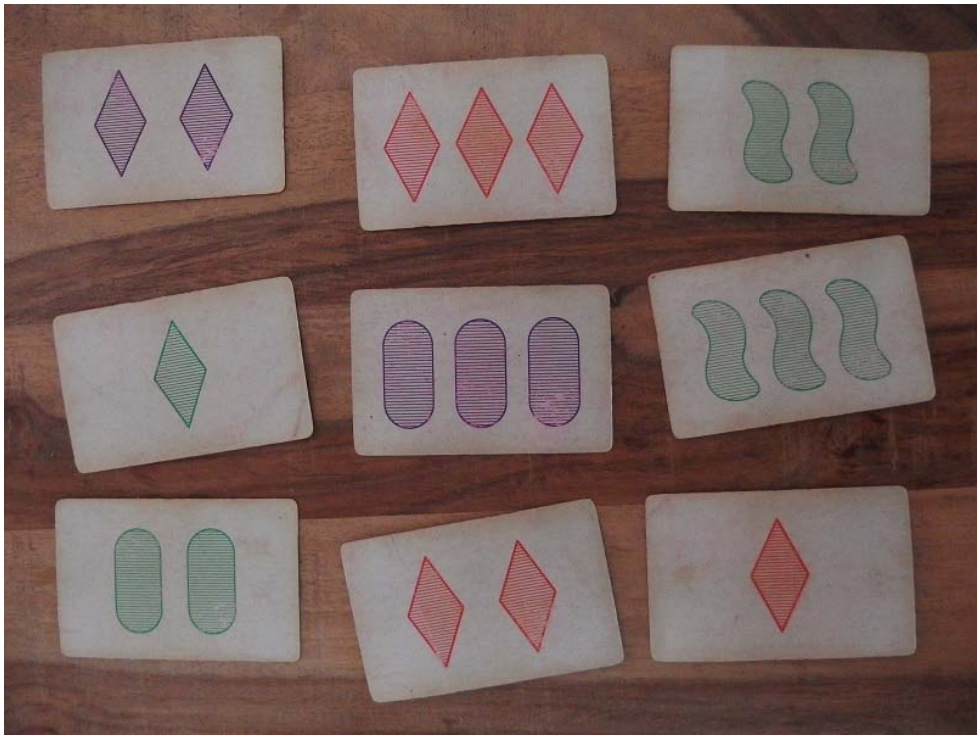

2

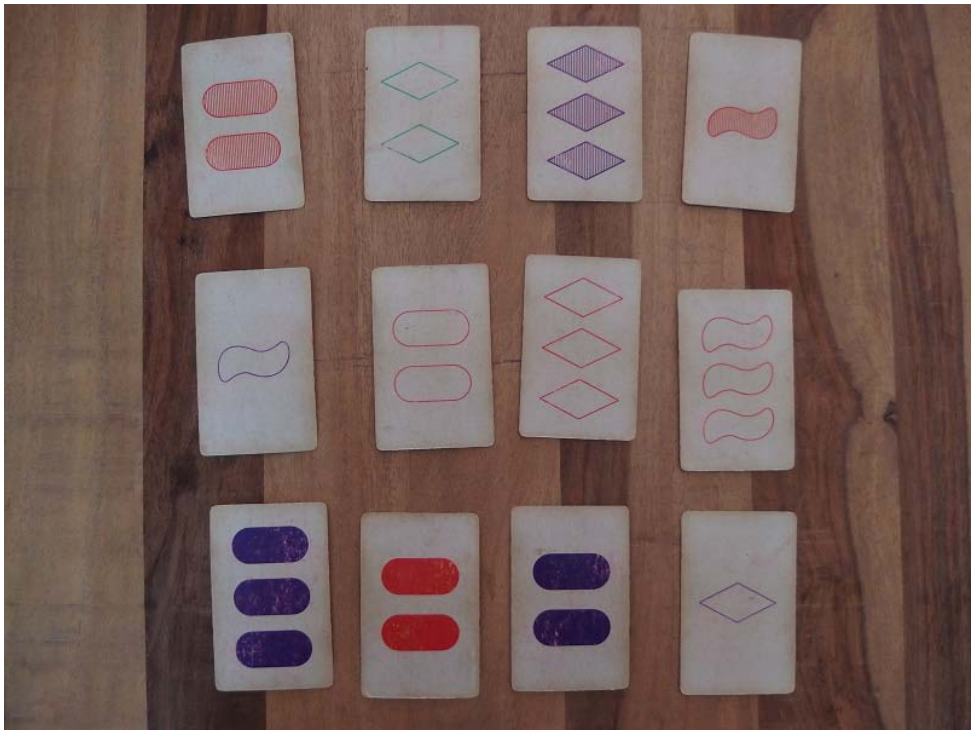

3

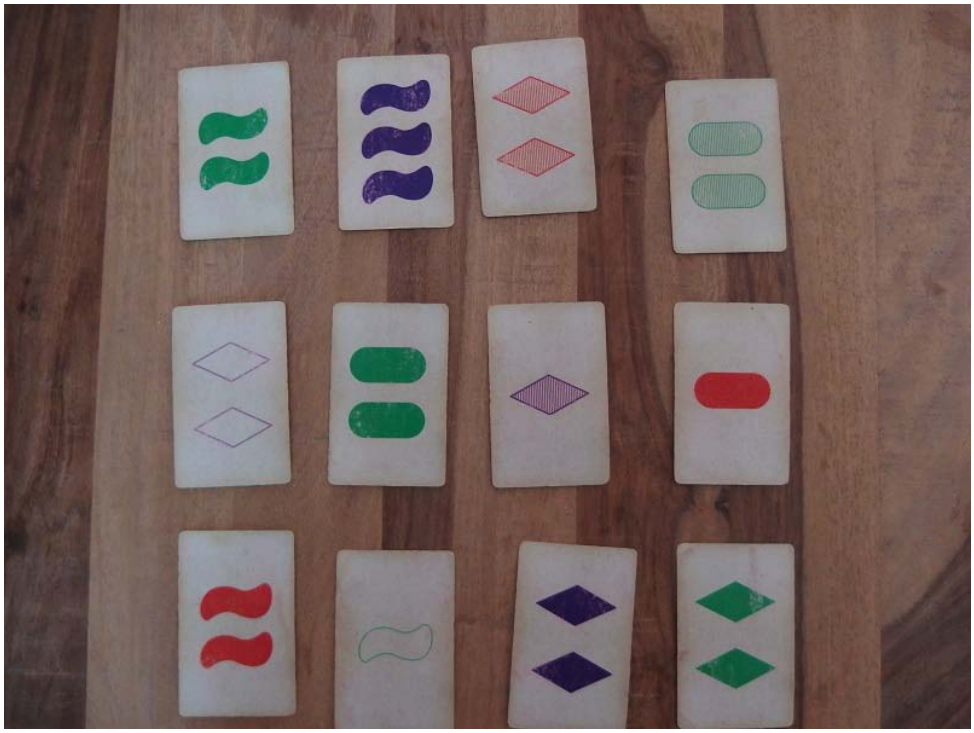

4

KINDER-VAKANTIEWERK
ZAND-WANDELBOS
DE REIT-ZORGVLIED

Kijk voor meer leuke activiteiten op www.kvwzandwandelbos.nl